Prénom : _____ Date : _____

CM2

Espace et géométrie : Les solides

Reproduire, construire le patron d'un solide droit.

Fiche d'exercices n° 16
Leçon 8

Exercice 1

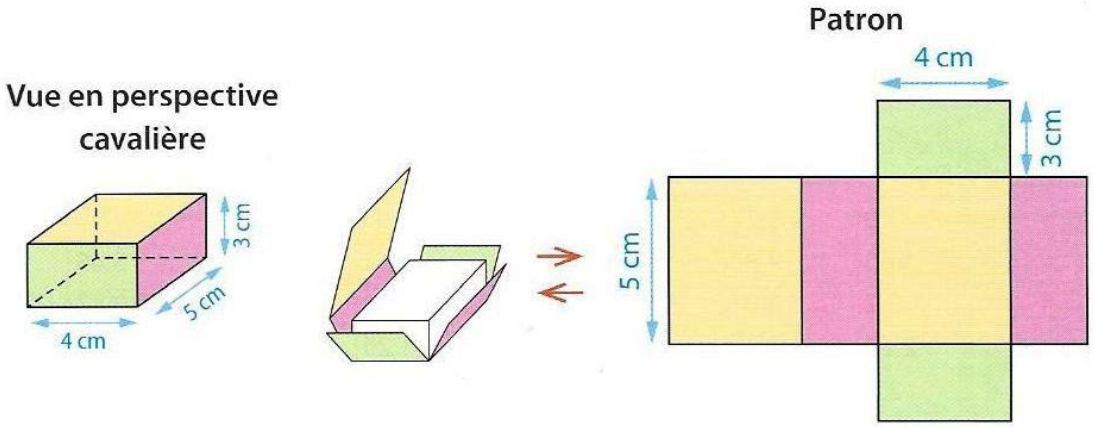

: **Réalise** le patron de ce pavé droit.

Exercice 2

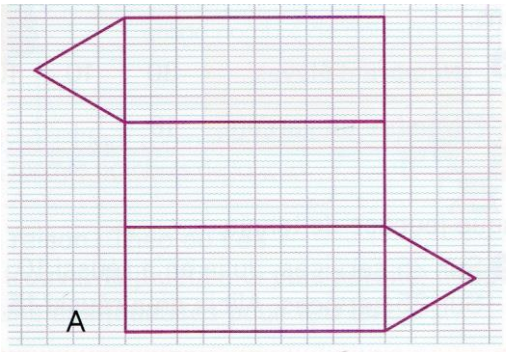

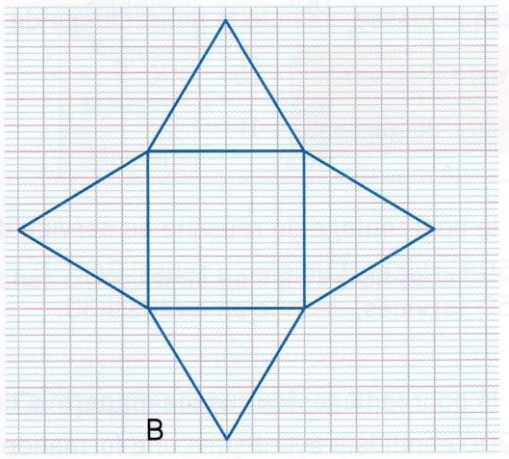

: **Reproduis** ces deux patrons de solides, puis **découpe-les** et **construis-les**. **Quels solides obtiens-tu ?**

Exercice 3

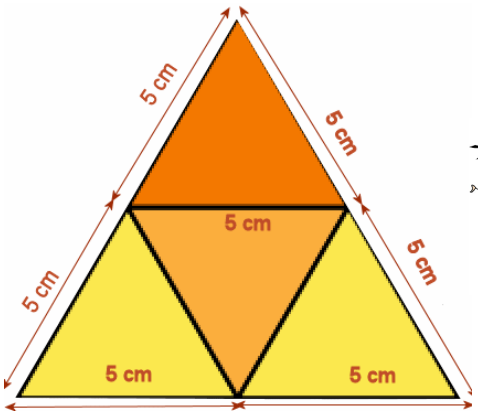

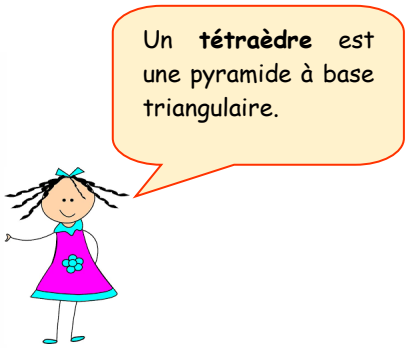

: **Reproduis** ce patron, puis **découpe-le** et **plie-le** pour construire un tétraèdre.

Exercice 4

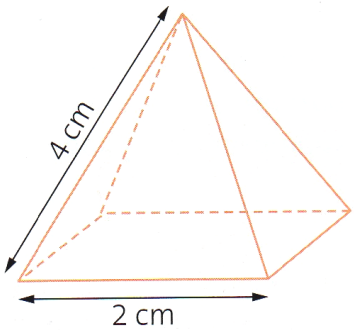

: **Trace** le patron correspondant à cette pyramide, puis **découpe-le** et **plie-le** pour la construire.