CP

Nom : .....

Date : .....

- Utiliser la bande numérique pour dénombrer une collection entre 10 et 20.

Fiche 12a

Numération-Calcul

Exercices

Dénombrer avec la bande numérique

1

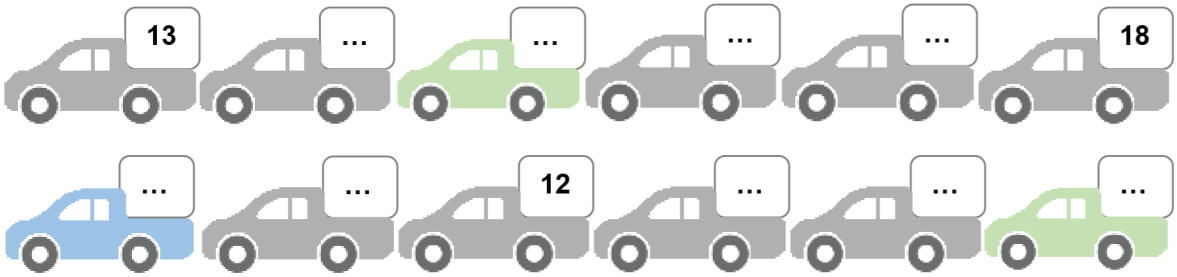

Observe la bande numérique et complète les numéros des voitures.

1	2	3	4	5	6	7	8	9	10	11	12	13	14	15	16	17	18	19	20

2

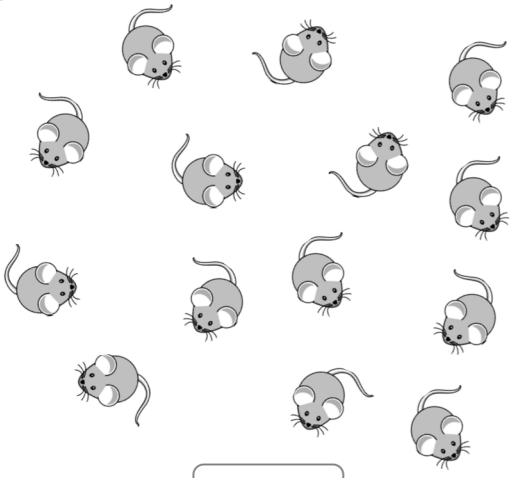

Ecris le nombre de souris.

.....

3

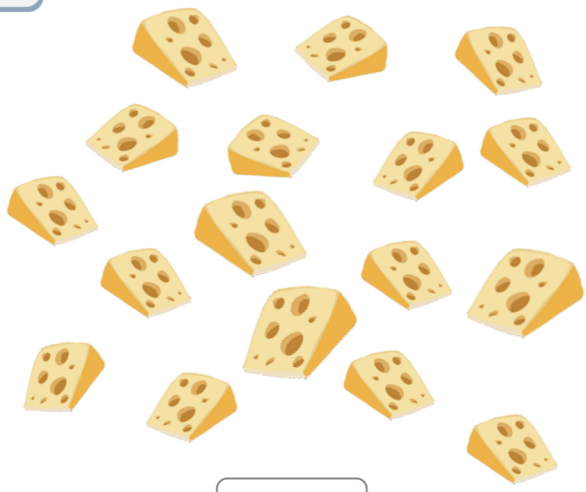

Ecris le nombre de fromages.

.....

4

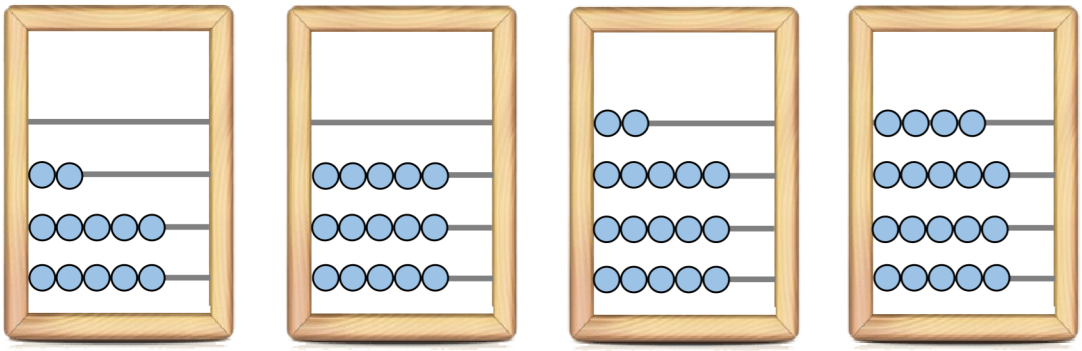

Ecris le nombre de boules dans chaque boulier.

....

http://www.i-profs.fr