	CALCUL	La monnaie	Décomposition	

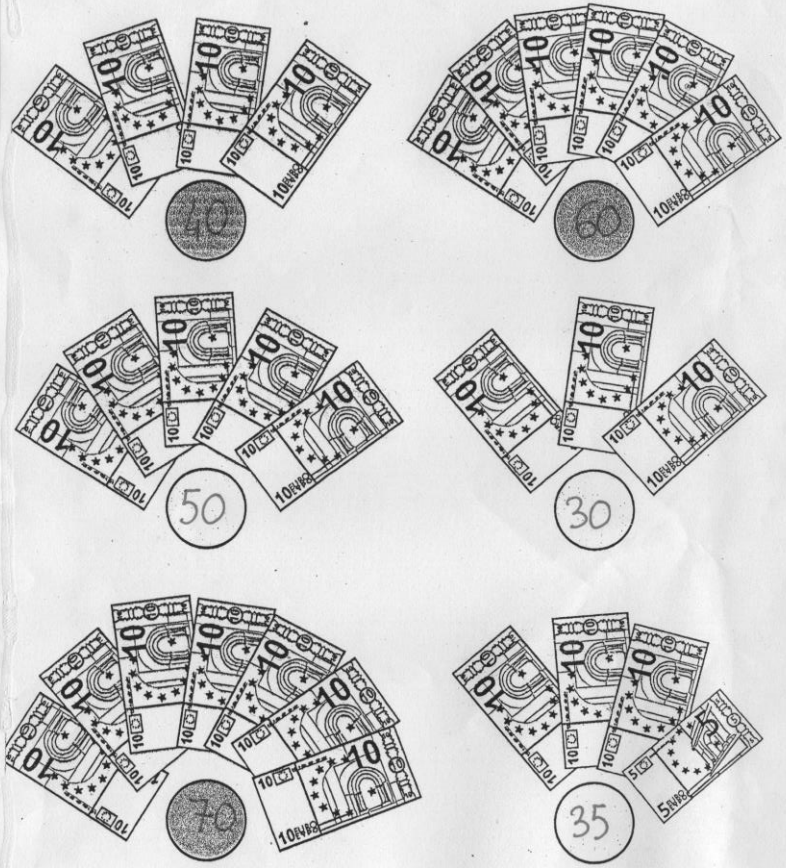

1 · Ecris la somme contenue dans chaque portefeuille.

2 Trace un segment de :

5 cm

10 cm

7 cm

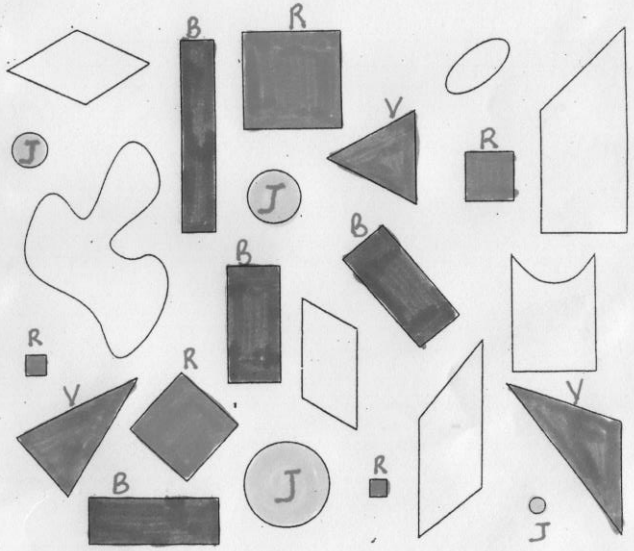

3 Colorie les cerles en jaune (J), les carrés en rouge (R), les triangles en vert (V) et les rectangles en bleu (B).